Poliéder síkmetszete

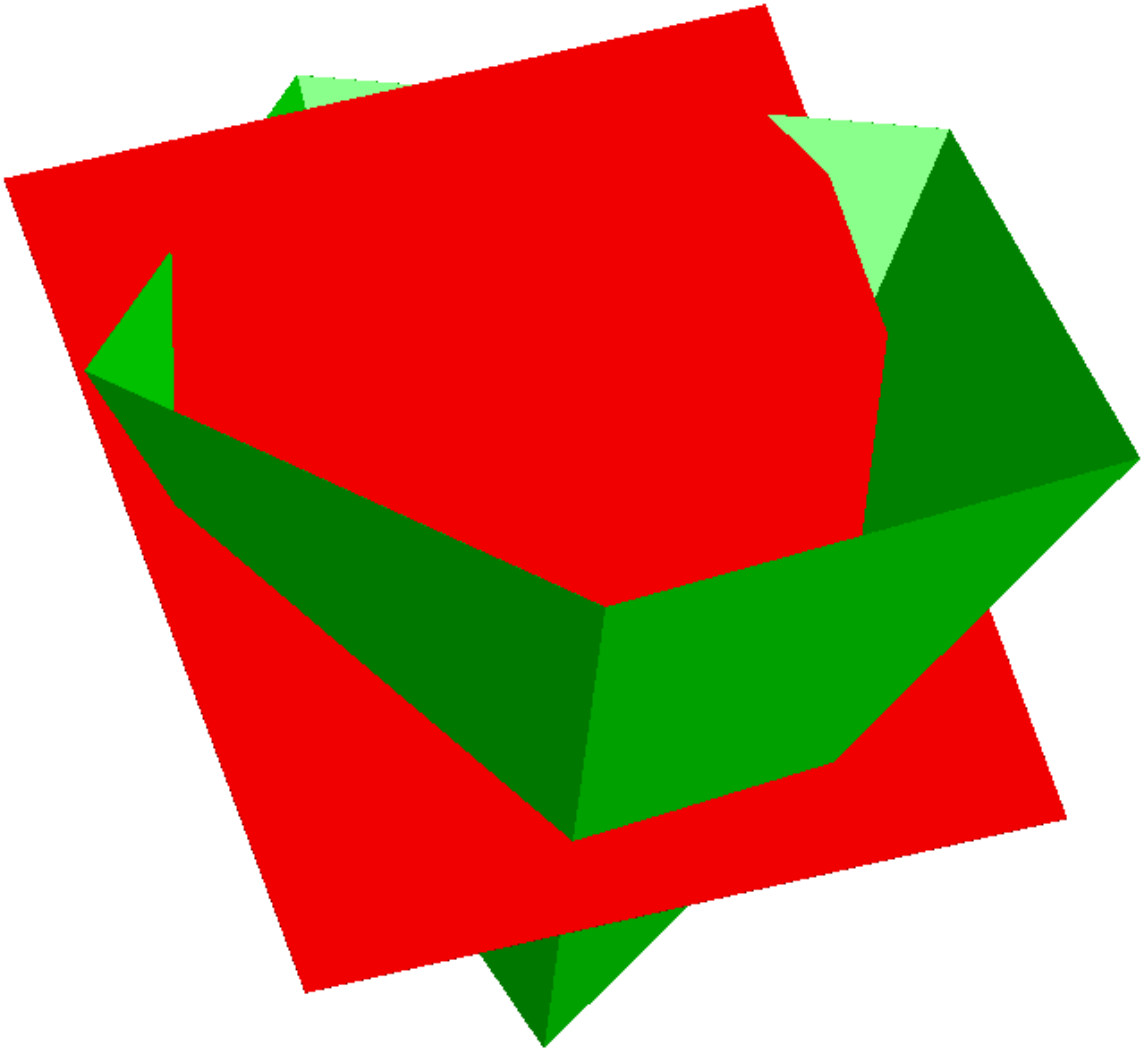

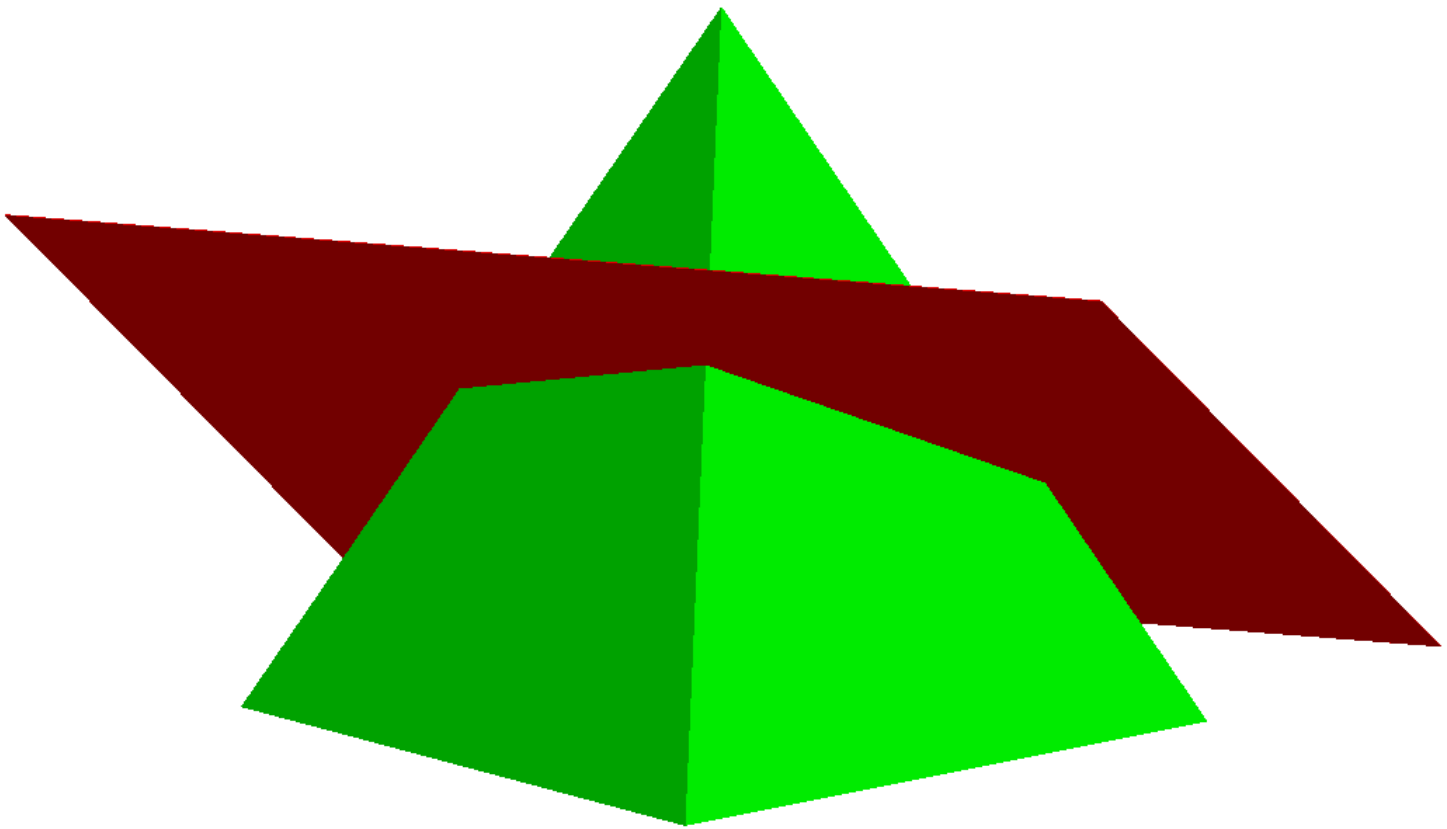

- A poliéder-felület (teljes) síkkal alkotott metszésvonala a *metszetpoligon.*
- A metszetpoligon csúcsai a poliéder éleinek a metsző síkon lévő döféspontjai.
- A metszetpoligon élei illeszkednek a lapsíkok és a metsző sík metszésvonalaira.
- Konvex lapú test esetében, a metszetpoligon két csúcsát pontosan akkor köti össze egy él, ha a testnek van olyan lapja, amely mindkét csúcsot tartalmazza.

Poliéder és vetítősík metszete

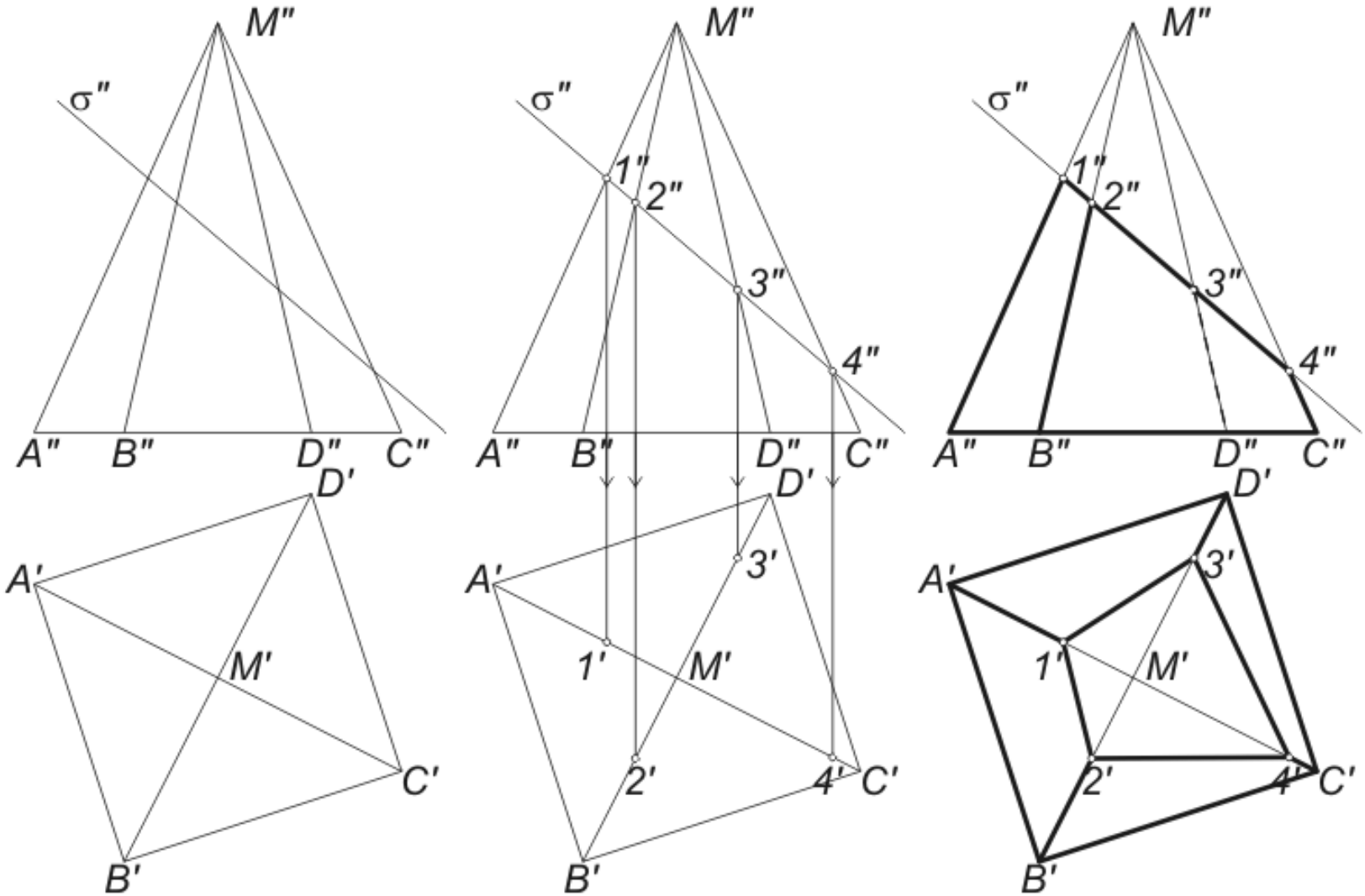

Az I. képsíkon álló *ABCDM* szabályos négyoldalú gúla, és a σ II. vetítősík metszetének szerkesztése.

1. Előállítjuk a poligon csúcsait, a test éleinek σ-val alkotott metszéspontjait.
2. Megrajzoljuk az éleket: két csúcsot összekötünk, ha a testnek van olyan lapja, amely mindkét csúcsot tartalmazza (ha nincs ilyen lap, akkor a két csúcs nem köthető össze).
3. Feltüntetjük a láthatóságot: most feltételeztük, hogy a gúla σ fölötti darabját eltávolítottuk.

Poliéder-felület és egyenes döféspontjai

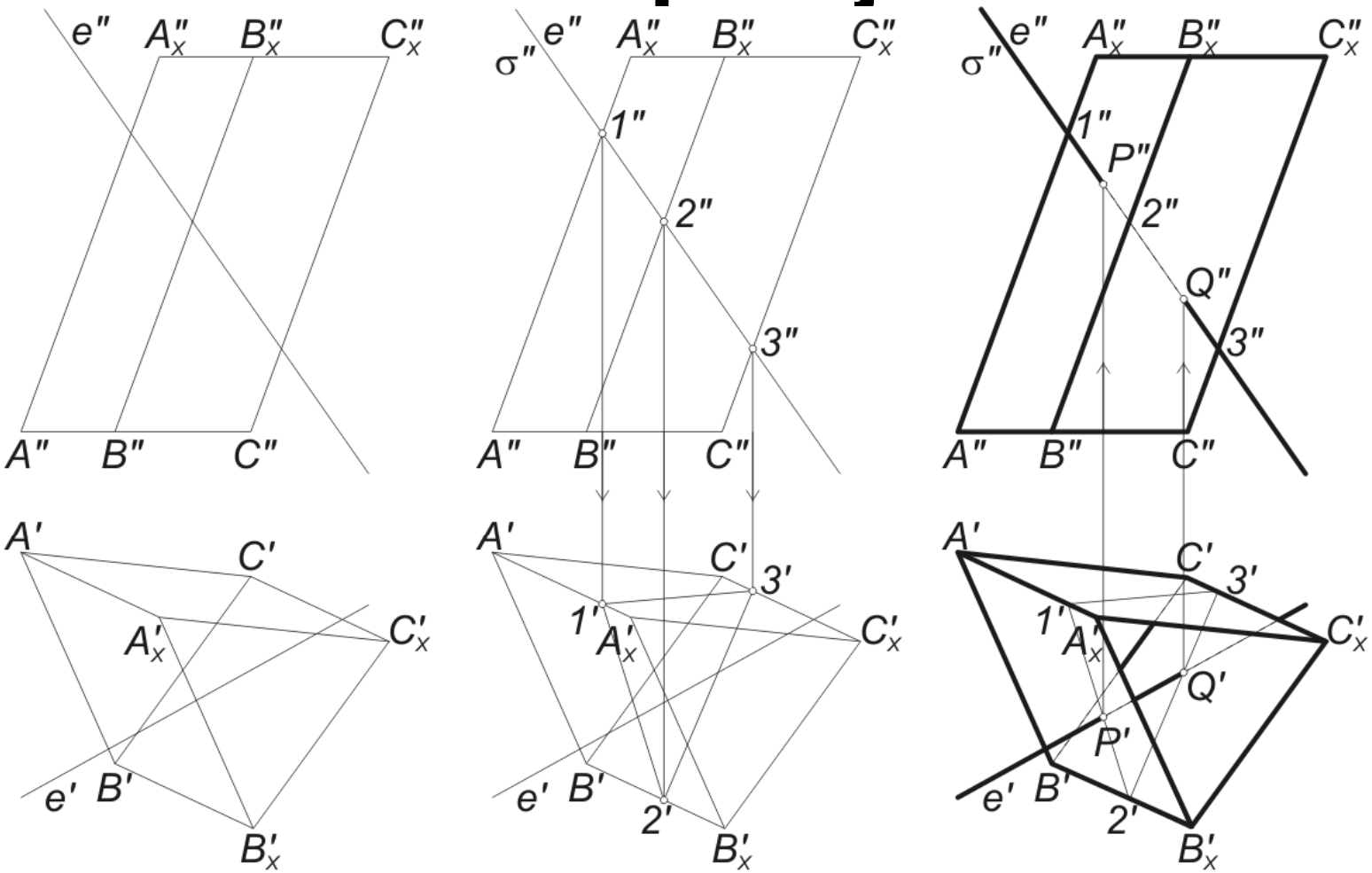

Az *e* egyenes döféspontjainak szerkesztése az $ABCA_xB_xC_x$ háromoldalú ferdehasáb felületén

1. Elmetszük a test felületét az egyenes (pl.) II. vetítősíkjával, σ-val ($e \subset \sigma$): a metszetpoligon *123*.
2. A metszetpoligon *e*-vel közös *P* és *Q* pontjai a keresett döféspontok.
3. Feltüntetjük a láthatóságot: most feltételeztük, hogy a hasáb lemezből van, és véglapjait eltávolítottuk.